GRUPE ŞI NUMERE

•Ce grupă conține zece elemente? Scrie numărul 10 în căsuța potivită.

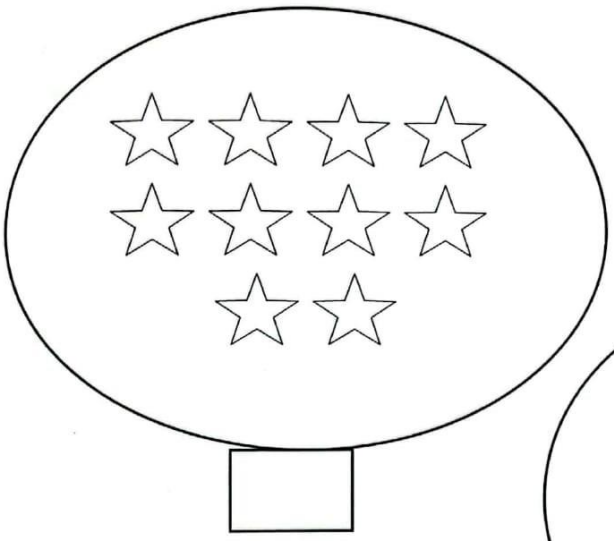

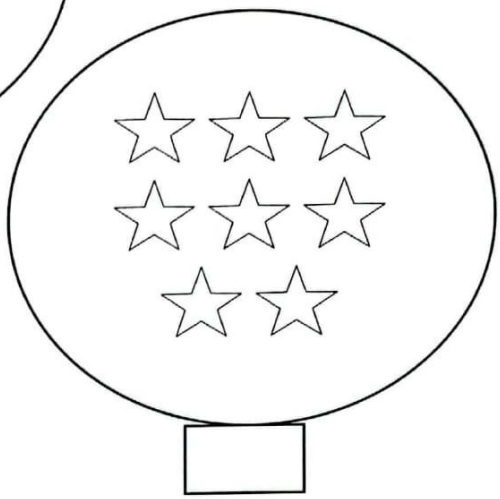

•Desenează în interiorul spațiului dat tot atâtea cercuri câte degete sunt ridicate.

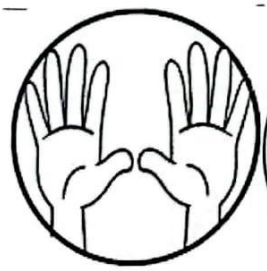

GRUPE ŞI NUMERE

•Ce grupă conține șapte elemente? Scrie numărul 7 în căsuța potivită.

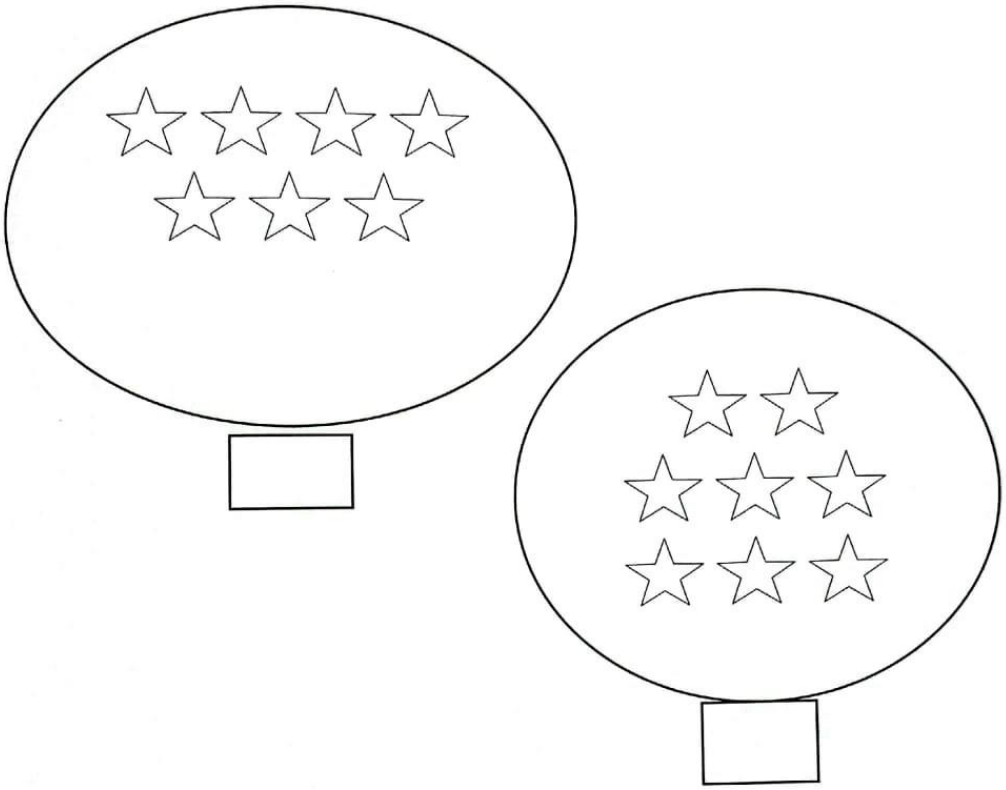

•Desenează în interiorul spațiului dat tot atâtea cercuri câte degete sunt ridicate.

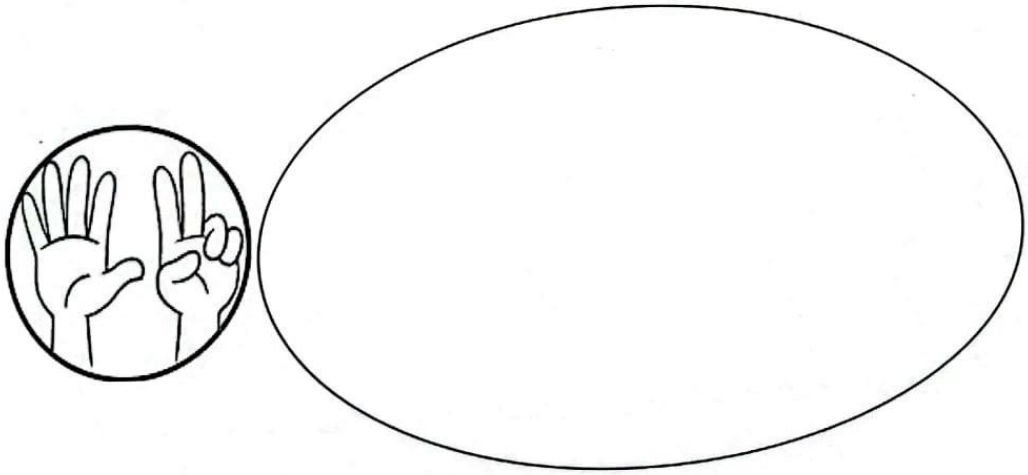

GRUPE ŞI NUMERE

•Ce grupă conține cinci elemente? Scrie numărul 5 în căsuța potivită.

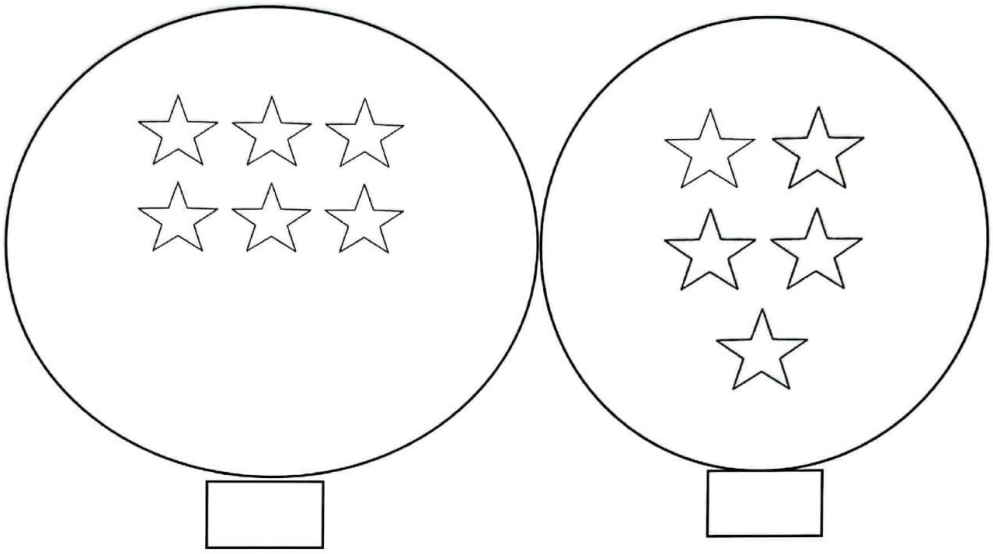

•Desenează în interiorul spațiului dat tot atâtea cercuri câte degete sunt ridicate.

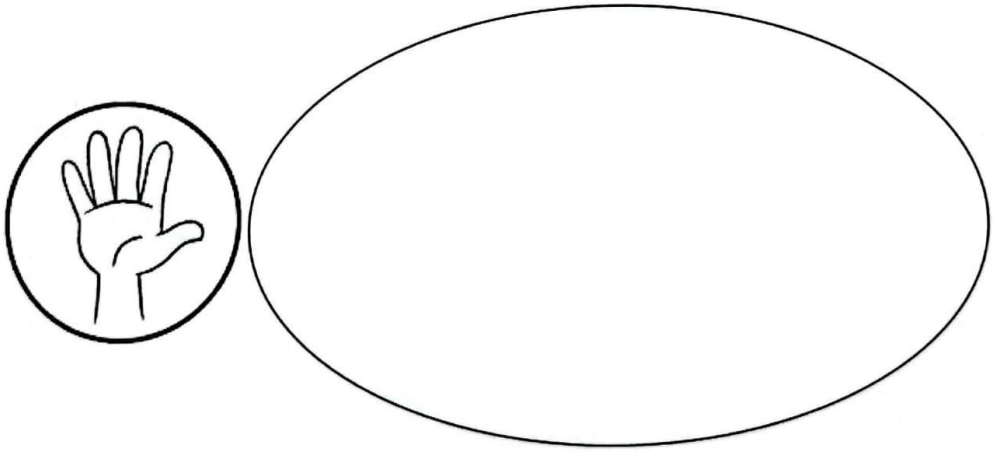